final temperature د -ة الحرارة النهائية

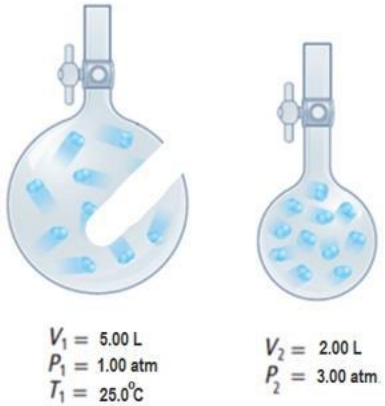

The volume of a sample of gas measured at 25.0°C and 1.00 atm is 5.00 L. if the gas was pressed to 3.00 atm and the volume became 2.00 L what is the final temperature?

حجم عينة من الغاز على درجة حرارة 25°C وضغط 1.00 atm هو 5.00 L. إذا تم ضغط الغاز لـ 3.00 atm وأصبح الحجم 2.00 L فما درجة الحرارة النهائية للغاز؟

- 98.2°C
- 20.3°C
- 30.0°C
- 84.6°C

https://t.me/+CbbW8n6Up6U5OGE8

Volume & Pressure الحجم والضغط

Which diagram shows the correct relationship between volume (V) and pressure (P) for a gas at constant temperature?

ما المخطط الذي يوضح العلاقة الصحيحة بين حجم (V) وضغط الغاز (P) عند درجة حرارة ثابتة؟

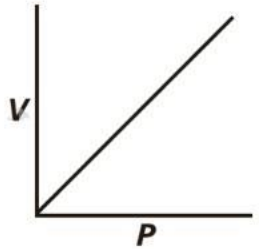

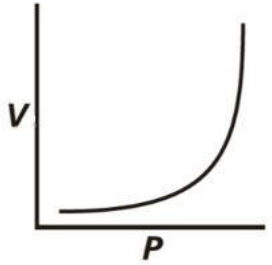

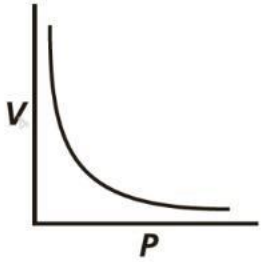

https://t.me/+CbbW8n6Up6U5OGE8

Absolute zero بـ فر المُطلق

Which of the following statements is correct regarding the absolute zero?

أي من العبارات التالية صحيحة فيما يتعلق بالصفر المُطلق؟

- It is the zero on Celsius scale temperature — هو الصفر الموجود على مقياس درجة الحرارة السيليزية
- It is the zero on the Kelvin scale and is equal to - 273 °C — هو الصفر على مقياس كلفن ويساوي -273° C
- All atoms are in the highest possible energy state — تكون الذرات جميعها في أعلى حالة ممكنة من الطاقة
- There is a lower degree than the absolute zero in minus — توجد درجة اقل من الصفر المطلق بالسالب

https://t.me/+CbbW8n6Up6U5OGE8

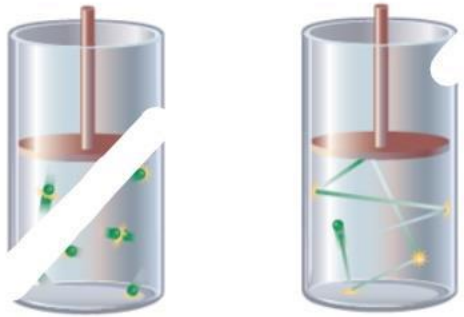

Which is **NOT** an assumption of the kinetic–molecular theory?

أي العبارات التالية **ليست** افتراضاً لنظرية الحركة الجزيئية؟

https://t.me/+CbbW8n6Up6U5OGE8

- All gases at a given temperature have the same average kinetic energy. — لكل الغازات في درجة حرارة معينة نفس متوسط الطاقة الحركية.
- All the gas particles in a sample have the same velocity. — لكل جسيمات الغاز في عينة ما نفس السرعة.
- A gas particle is not significantly attracted or repelled by other gas particles. — لا تتجاذب أو تتنافر جسيمات الغاز مع بعض.
- Collisions between gas particles are elastic. — يكون التصادم بين جسيمات الغاز مرناً.

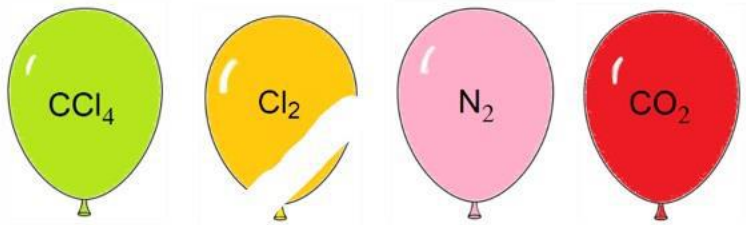

Four identical balloons were filled with different gases to the same volume.
Which balloon does the gas effuse the fastest from it?

أربع بالونات متطابقة تم ملؤها بنفس الحجم من غازات مختلفة.
أي البالونات سيتدفق الغاز منه بشكل أسرع؟

CCl_4	Cl_2	N_2	CO_2	الكتلة المولية
154	71	28	44	Molar Mass (g/mol)

- CO_2
- Cl_2
- CCl_4
- N_2

https://t.me/+CbbW8n6Up6U5OGE8

Mixtures and Solutions: Vocabularies المخاليط والمحاليل: المصطلحات

A measure of a solution of how much solute is dissolved in specific amount of solvent or solution is _____.

مقياس يُعبر عن كمية المُذاب الذائبة في كميّة محدَّدة من المُذيب أو المحلول هو _____.

	Mole ratio	النسبة المولية
	Dilution	التخفيف
	Concentration	التركيز
	Kelvin	الكلفن

https://t.me/+CbbW8n6Up6U5OGE8

الحجم - V me - volume

How many liters of propane gas (C_3H_8) will undergo complete combustion with 30.0 L of oxygen gas? Assume that pressure and temperature remain constant

كم عدد لترات غاز البروبان (C_3H_8) التي سيتم احتراقها بالكامل بوجود 30.0 L من غاز الأكسجين؟ افترض ثبات الضغط ودرجة الحرارة

$$C_3H_{8(g)} + 5O_{2(g)} \rightarrow 3CO_{2(g)} + 4H_2O_{(g)}$$

- 5 L
- 1 L
- 2 L
- 6 L

https://t.me/+CbbW8n6Up6U5OGE8

olve in a liquid Solid ذوبان مادة صلبة في مادة سائلة

Which of the following factors generally increase the rate at which a solid dissolve in a liquid?

أي من العوامل التالية تؤدي بشكل عام إلى زيادة معدل ذوبان مادة صلبة ما في مادة سائلة؟

i.	Increasing the pressure of the solution	زيادة في ضغط المحلول	.i
ii.	Shaking or stirring the solution	رّج أو تحريك المحلول	.ii
iii.	Increasing the surface area of the solute	زيادة في مساحة سطح المذاب	.iii
iv.	Increasing the temperature of the solvent	زيادة في درجة حرارة المذيب	.iv

https://t.me/+CbbW8n6Up6U5OGE8

ii, iii and iv only

ii ، iii و iv فقط

i and ii only

i و ii فقط

i, ii, and iii only

i ، ii ، و iii فقط

molality m المو

Which of the following is the **correct** definition of molality (m)?

أي مما يلي هو التعريف **الصحيح** للمولالية (m)؟

https://t.me/+CbbW8n6Up6U5OGE8

- The ratio of the number of moles of solute dissolved in 1 L of solution.
  نِسبة عدد مُولات المُذاب الذائبة في 1 L من المحلول.
- The ratio of the number of moles of solute or solvent in solution to the total number of moles of solute and solvent.
  نِسبة عدد مُولات المُذاب أو المُذيب في المحلول مُقارنةً بعدد المولات الإجمالي للمُذيب والمُذاب.
- The ratio of the volume of the solute to the volume of the solution.
  نِسبة حجم المُذاب إلى حجم المحلول.
- The ratio of the number of moles of solute dissolved in 1 kg of solvent.
  نِسبة عدد مُولات المُذاب الذائبة في 1 kg من المُذيب.

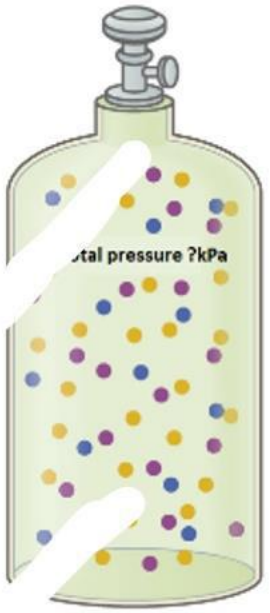

What is the total pressure for a mixture that contains three gases with partial pressures of 1.35 kPa, 3.81 kPa, and 5.22 kPa?

ما الضغط الكلي لخليط يحتوي على ثلاث غازات ضغوطها الجزئية كالتالي 1.35 kPa ، 3.81 kPa ، 5.22 kPa ؟

- 12.76 kPa
- 10.38 kPa
- 7.68 kPa

https://t.me/+CbbW8n6Up6U5OGE8

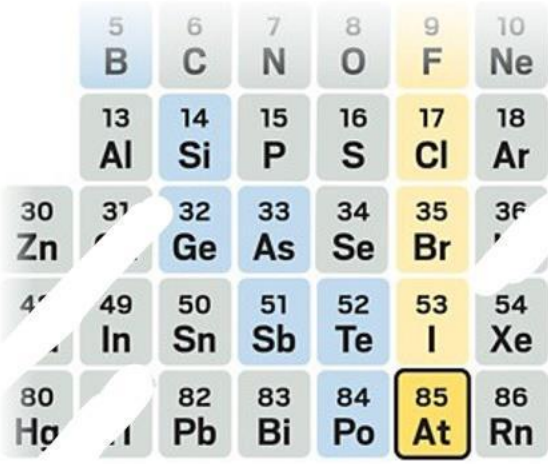

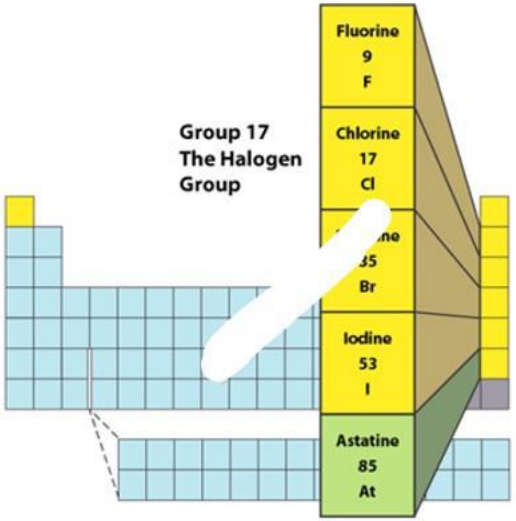

The element Astatine is the heaviest known halogen, what would its physical state be at room temperature?

عنصر الأستاتين هو أثقل عنصر معروف في مجموعة الهالوجينات، ما حالته الفيزيائية المتوقعة في درجة حرارة الغرفة؟

https://t.me/+CbbW8n6Up6U5OGE8

- Gas — الغازية
- Solid — الصلبة
- Plasma — البلازما

الغازات الحقيقية مقابل المثالية (properties of real and ideal gases

Which of the following is a characteristic of the ideal gas?

أي مما يلي من خصائص الغاز المثالي؟

- Its particles take up space and measured in volume units (L) — تشغل جسيماته حيزاً من الفراغ ويعبر عنها بوحدة الحجم (L)
- Its particles collide with each other or with the wall surface in perfectly elastic way — تتصادم جسيماته ببعضها أو مع جدران الوعاء تصادمات مرنة بشكل مثالي
- Its particles experience intermolecular attractive forces — تتعرض جسيماته لقوى تجاذب بينها
- Its particles move at variable velocities and on winding (zigzag) lines — تتحرك جسيماته بسرعات متغيرة وبمسارات متعرجة

https://t.me/+CbbW8n6Up6U5OGE8

NaOH

How much 1M sodium hydroxide (NaOH), in milliliters, is needed to make 500 mL of 0.01M NaOH?

كم تحتاج من هيدروكسيد الصوديوم (NaOH) الذي تركيزه 1M بالملّليتر لتحضير 500 mL من 0.01M NaOH؟

- 50 mL
- 0.5 mL
- 5 mL
- 500 mL

https://t.me/+CbbW8n6Up6U5OGE8

Why is the boiling point of ammonia much lower than the boiling point of water, as shown in the table below?

لماذا تكون درجة غليان الأمونيا أقل بكثير من درجة غليان الماء، كما هو مبين في الجدول أدناه؟

المركب Compound	التركيب الجزيئي Molecular Structure	الكتلة المولية Molar Mass (g/mol)	درجة الغليان Boiling Point (°C)
الماء Water (H_2O)	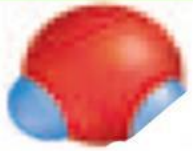	18.0	100
الأمونيا Ammonia (NH_3)	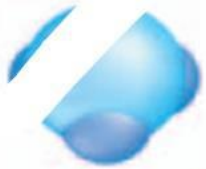	17.0	- 33.3

- Because N–H bonds in ammonia are less polar than O–H bonds in water — لأن الروابط N–H في الأمونيا أقل قطبية من الروابط O–H في الماء

https://t.me/+CbbW8n6Up6U5OGE8

- Because nitrogen atoms are more electronegative than oxygen atoms — لأن ذرات النيتروجين أكثر سالبية كهربائيه من ذرات الأكسجين
- Because ammonia is a liquid at room temperature — لأن الأمونيا سائل في درجة حرارة الغرفة
- Because the molar mass of ammonia is less than water — لأن الكتلة المولية للأمونيا أقل منها للماء

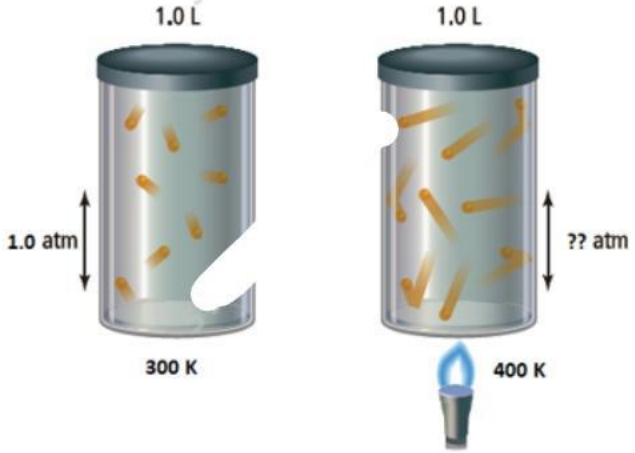

The pressure for a gas in a cylinder is 1.00 atm at 300 K.
What will be the pressure if the temperature increases to 400 K?

الضغط لغاز في أسطوانة 1.00 atm عند 300 K.
كم سيصبح الضغط إذا زادت درجة الحرارة إلى 400 K؟

2.44 atm

1.30 atm

0.75 atm

https://t.me/+CbbW8n6Up6U5OGE8

الغرويات والمحاليل co' ds and solutions

How can colloids be distinguished from solutions?

كيف يمكن تميز الغرويات عن المحاليل؟

- Colloid particles are much smaller than atoms. — جسيمات الغرويات أصغر بكثير من الذرات.
- Colloid particles are huge in size. — جسيمات الغرويات كبيرة الحجم.
- Colloid particles can settle out or separate out through a filter. — جسيمات الغروي يمكن فصلها عن طريق الترسب أو الترشيح.
- Colloids will scatter light beams that are shone through them. — الغرويات تشتت أشعة الضوء التي تمر من خلالها.

https://t.me/+CbbW8n6Up6U5OGE8

.oichiometry ات الكيميائية

In the chemical reactions' equations, which physical state/s of matter that can use their coefficients to represent both molar amounts and relative volumes?

في معادلات التفاعلات الكيميائية، أي حالة/ حالات فيزيائية من حالات المادة يمكن استخدام معاملاتها لتحديد كميات المولات ونسبها والنسب الحجمية لتلك المواد؟

i.	Gas	غاز	.i
ii.	Liquid	سائل	ii
iii.	Solid	صلب	.iii

- i, ii, and iii — i ، ii ، و iii
- i only — i فقط
- ii only — ii فقط
- i and ii — i و ii

https://t.me/+CbbW8n6Up6U5OGE8

ume of CO2 حجم

What is the volume of carbon dioxide gas produced from the complete decomposition of 25 g from calcium carbonate by heating, according to the below equation, and at STP conditions?
(if the molar mass of $CaCO_3$ = 100 g/mol)
R = 0.0821 L.atm/mol.K

ما حجم غاز ثاني أكسيد الكربون الناتج من التفكك التام لـ 25 g من كربونات الكالسيوم بالتسخين، وفقاً للمعادلة أدناه، وعند درجة الحرارة والضغط القياسيين؟
(علماً بأن الكتلة المولية $CaCO_3$ = 100 g/mol)
0.0821 L.atm/mol.K = R

$$CaCO_{3(s)} \xrightarrow{\Delta} CaO_{(s)} + CO_{2(g)}$$

- 89.7 L
- 8.22 L
- 12.3 L
- 5.60 L

https://t.me/+CbbW8n6Up6U5OGE8

iscible liquids، سائلان غير قابل للامتزاج

What does “immiscible liquids” mean?

ماذا يعني سائلان غير قابل للامتزاج؟

- They are insoluble in each other and would form a solid precipitate — غير ذائبان في بعضهما البعض ويشكلان راسب صلب
- They are soluble in each other in any proportion — قابلان للذوبان في بعضهما البعض بأي نسبة كانت
- They can be mixed together but separate shortly after — يمكن خلطهما ببعض لكن ينفصلان عن بعضهما البعض في فترة وجيزة
- They have the maximum amount of dissolved solute — يحتويان أكبر كمية ممكنة من مذاب فيهم

https://t.me/+CbbW8n6Up6U5OGE8

المخاليط المتجانسة Homogeneous mixtures

Which one of the following solutions has its solvent in the solid phase? أي من المحاليل التالية المُذيب فيه بالحالة الصلبة؟

- Ocean water — مياه المحيط
- Air — الهواء
- Dental amalgam — مملغم حشوة الأسنان
- Vinegar — الخل

https://t.me/+CbbW8n6Up6U5OGE8

adro's principle مبدأ أفوجادروا

According to Avogadro's principle, 1 mol of any gas at STP occupies a volume of _____.

حسب مبدأ أفوجادروا، 1 مول (mol) من أي غاز عند الضغط ودرجة الحرارة القياسيين STP يشغل حجماً قدره _____.

1.00 L

22.4 L

https://t.me/+CbbW8n6Up6U5OGE8

3.72 L

6.02 L

Intramolecular and in olecular forces قوى الترابط الجزيئية والبين الجزيئية

Which of the following is an intermolecular force?

أي من التالية تُعتبر من قوى الترابط بين الجزيئية؟

Hydrogen bond الرابطة الهيدروجينية

https://t.me/+CbbW8n6Up6U5OGE8

- Ionic bond الرابطة الأيونية
- Metallic bond الرابطة الفلزية
- Covalent bond الرابطة التساهمية

olume of a gas ـم غاز ما

What is the volume of a 0.323 mol sample of a gas at 12°C and 0.900 atm?

ما حجم عينة من غاز عدد مولاتها 0.323 mol عند 12°C و 0.900 atm؟

R = 0.0821 L.atm/mol.K

- 6.52 L
- 8.40 L
- 3.53 L
- 7.26 L

https://t.me/+CbbW8n6Up6U5OGE8

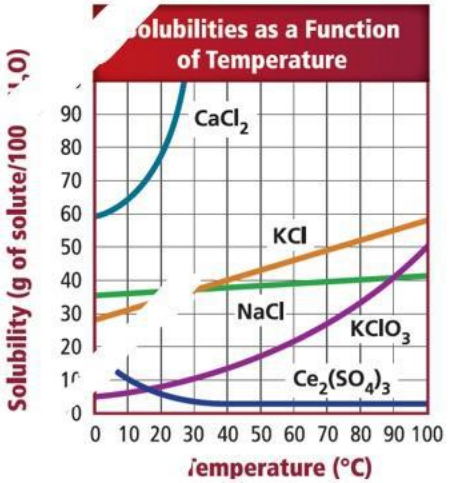

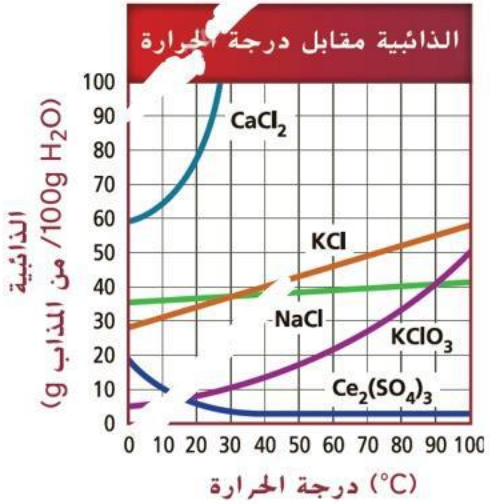

Using the graph below, which of the following statements is **correct**?

باستخدام الرسم البياني أدناه، أي من العبارات التالية **صحيحة**؟

https://t.me/+CbbW8n6Up6U5OGE8

$KClO_3$ solubility decreases as temperature increases	ذائبية $KClO_3$ تنخفض إذا ما ارتفعت درجة الحرارة
$Ce_2(SO_4)_3$ solubility increases rapidly as temperature increases	ذائبية $Ce_2(SO_4)_3$ تزداد بسرعة عند زيادة درجة الحرارة
$CaCl_2$ has a solubility equals 64 g per 100 g of H_2O at 10°C	ذائبية $CaCl_2$ تساوي 64 g لكل 100 g H_2O عند 10°C
NaCl has the highest increase in solubility with increasing temperature	NaCl له أعلى زيادة في الذائبية مع زيادة درجة الحرارة

sucrose and oil كروز والزيت

Why sucrose dissolves in water while oil does not form a solution with water?

لماذا يذوب السكروز في الماء بينما لا يكون الزيت محلولاً مع الماء؟

- Because oil molecules form hydrogen bonds with water molecules — لأن جسيمات الزيت تكون روابط هيدروجينية مع جسيمات الماء
- Because oil molecules form hydrogen bonds with water molecules — لأن جسيمات الزيت تكون روابط هيدروجينية مع جسيمات الماء
- Because sucrose molecules are polar while oil molecules are nonpolar — لأن جسيمات السكروز قطبية بينما جسيمات الزيت غير قطبية
- Because sucrose molecules are nonpolar while oil molecules are polar — لأن جسيمات السكروز غير قطبية بينما جسيمات الزيت قطبية

https://t.me/+CbbW8n6Up6U5OGE8